شبل
جمعية لتطوير التعليم
في القدس

هيا نلعب ونتعلم

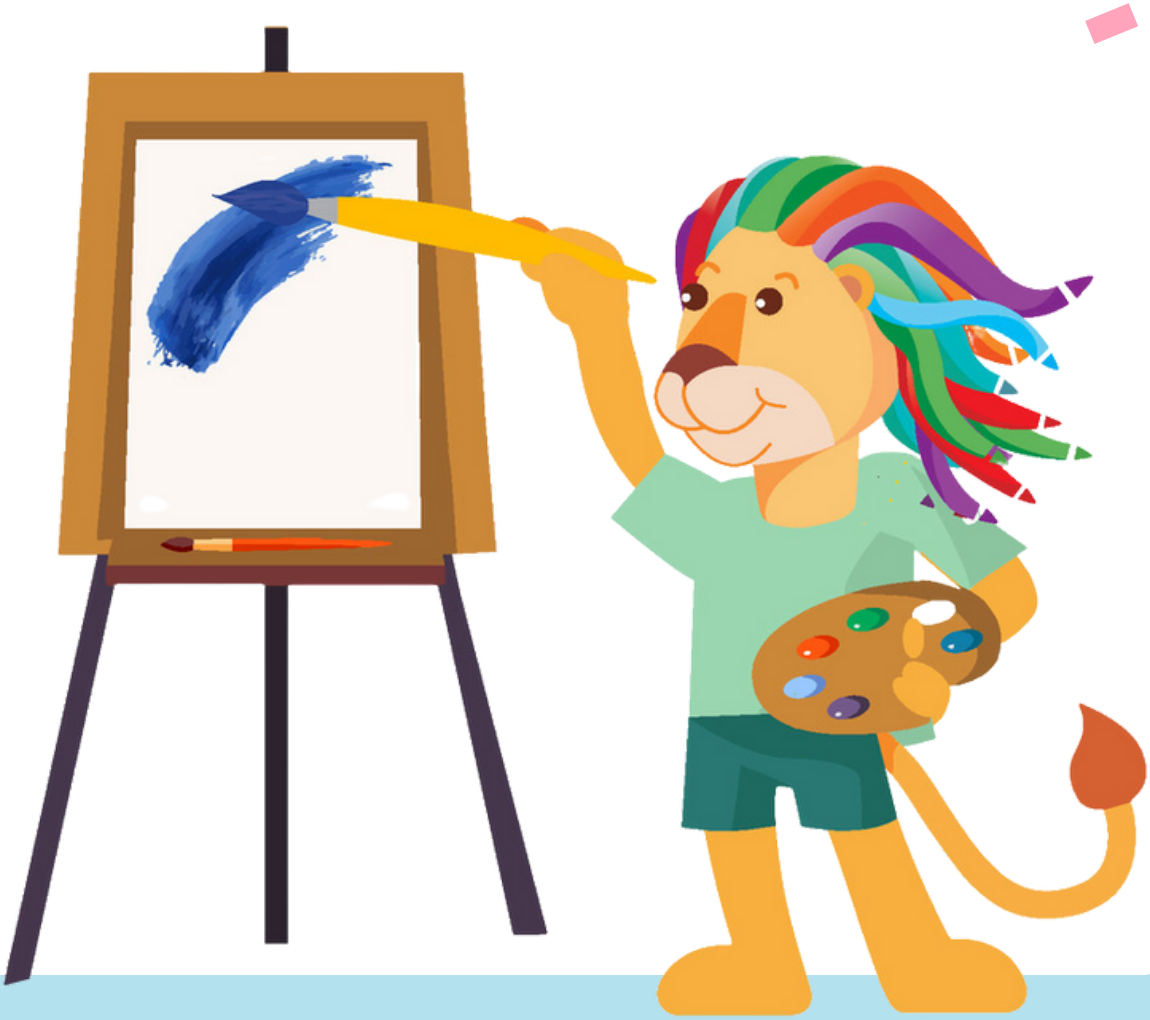

اكتب الاعداد الناقصه

من رقم 1 وحتى 100 "باللغة الإنجليزية"

1									
									20
			24						
								39	
	42								
				55					
		63							
					76				
							88		
									100

ما هي الصورة ؟

أكمِل الكلمة بكتابة الحرف الناقص

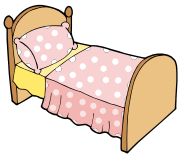

س		ي	

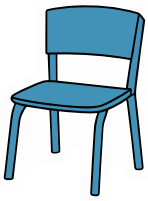

ك	ر		ي

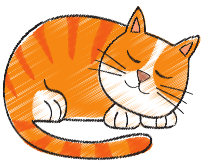

ق		ة

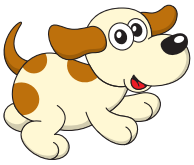

ك		ب

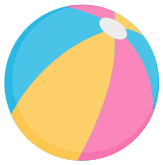

ك		ة

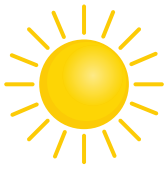

ش		س

كم العدد ؟

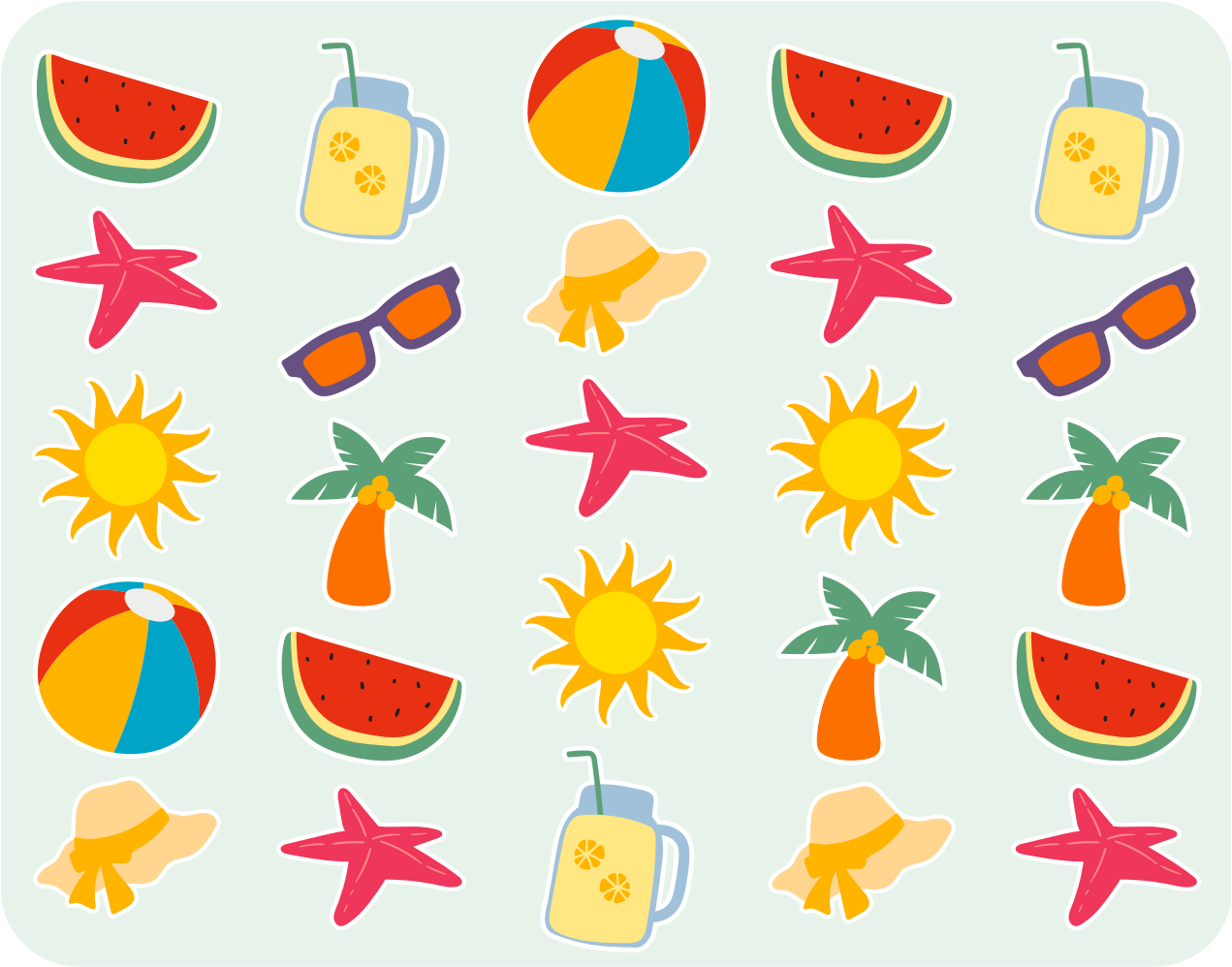

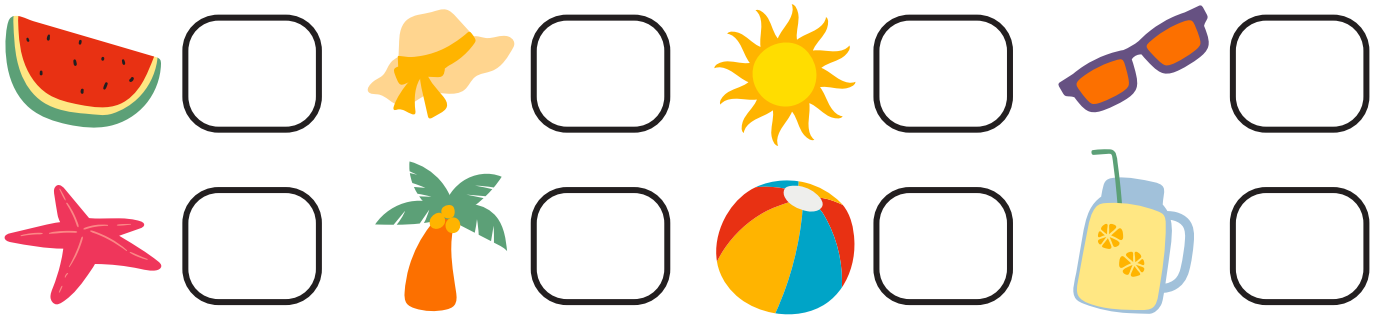

قم بحساب عدد الاشكال وكتابتها في المربع في الاسفل

من يستطيع إيجاد الطريق؟

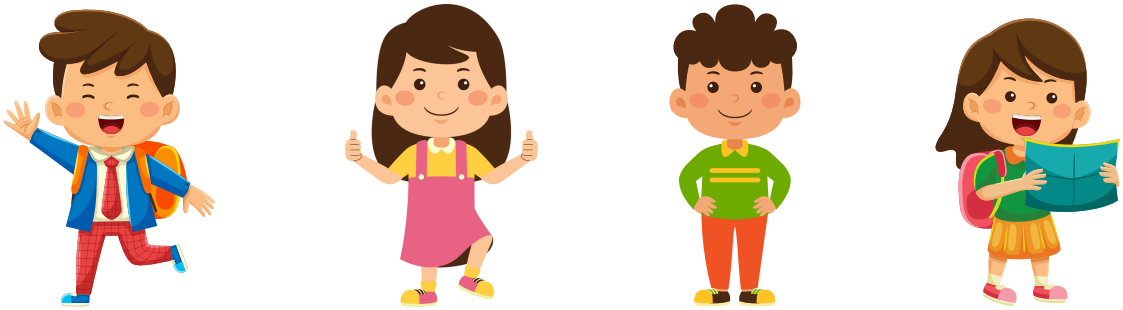

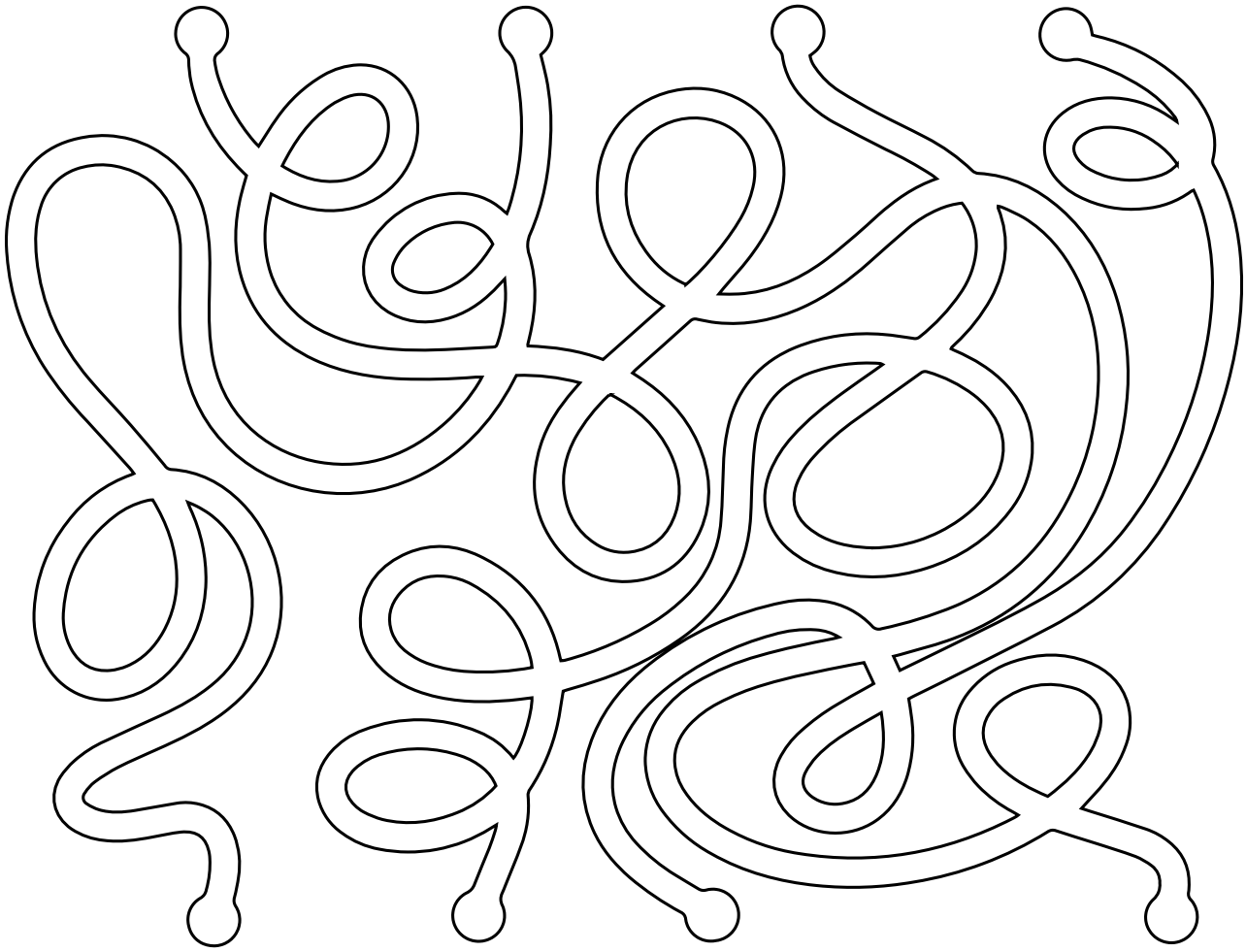

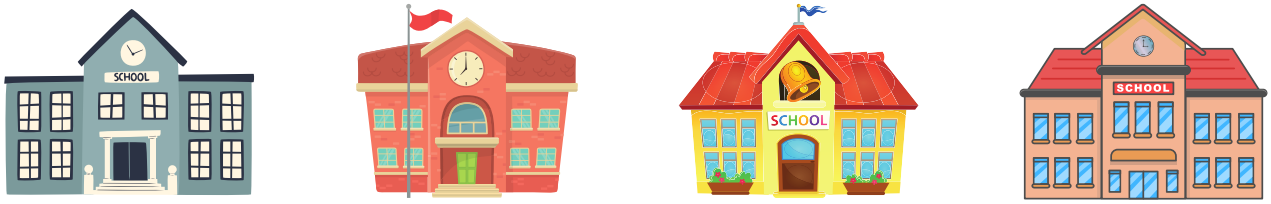

ساعد الاطفال في الوصول إلى مدارسهم بأمان

كم عدد السمكات

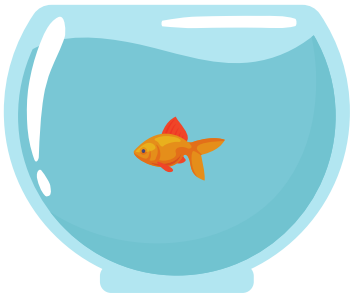

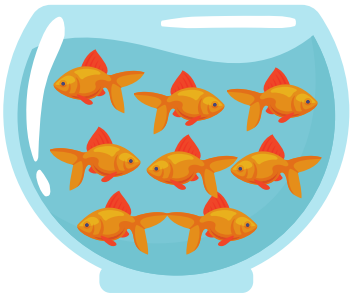

عدّ السمكات ووصّلها بالعدد الصحيح (بالإنجليزية)

one

two

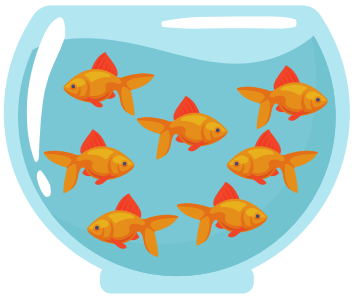

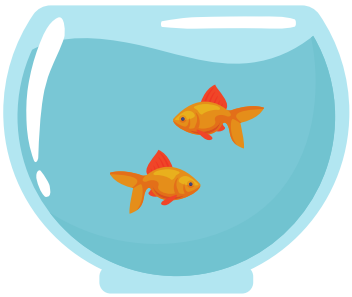

three

four

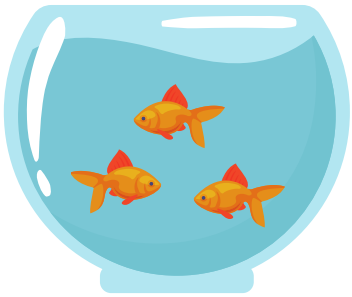

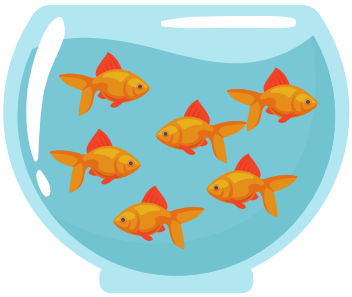

five

six

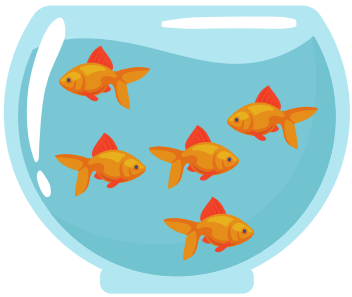

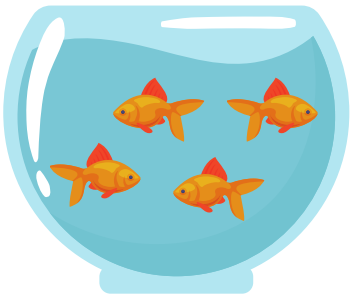

seven

eight

هيّا نُطلق العنان لإبداعنا

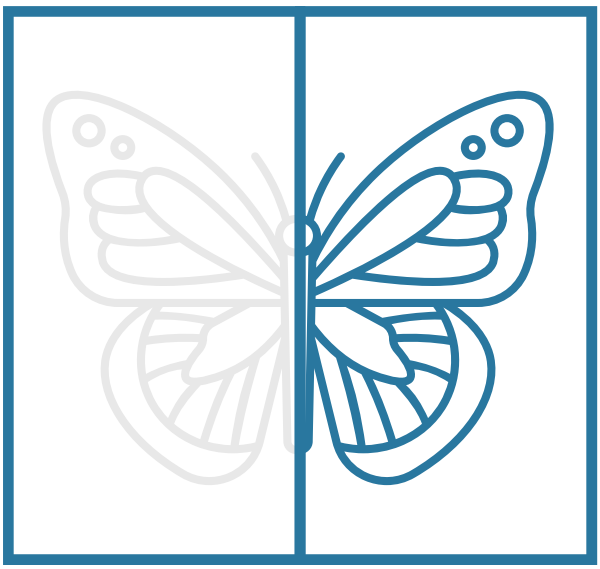

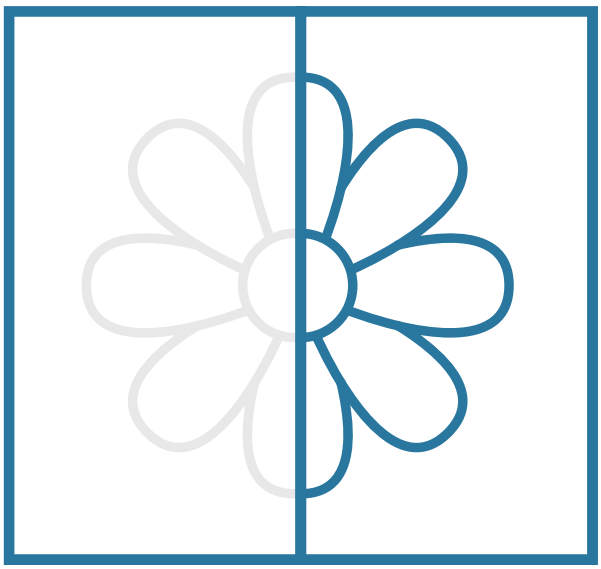

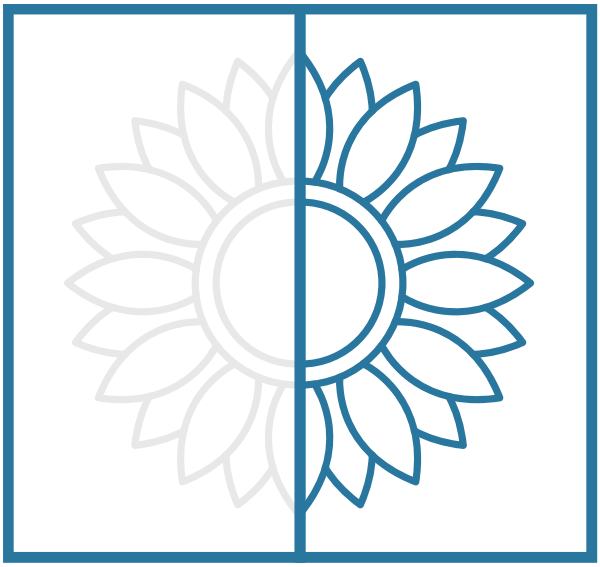

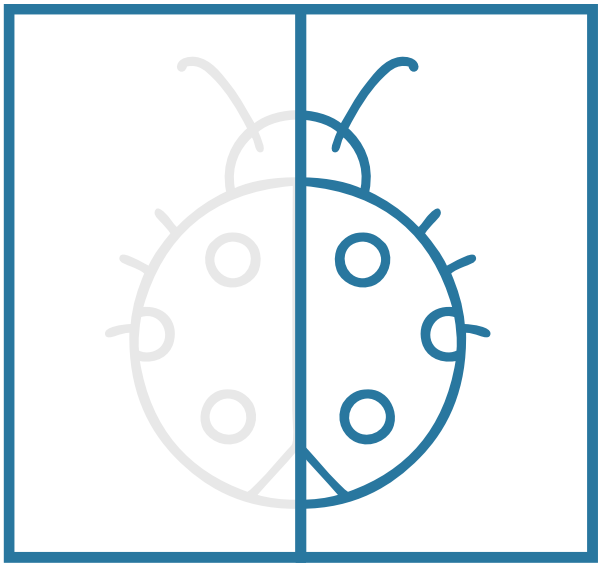

ارسم الجزء الثاني من الصورة وامنحها ألوانًا جميلة

أبطال الأرقام

هيا نحل المسائل الحسابية

1+2 = ...

3+2 = ...

5+2 = ...

2+2 = ...

1+O = ...

4+O = ...

1+1 = ...

3+3 = ...

5+5 = ...

أطلق خيالك... واختَر أجمل الألوان
هيا نلوّن الصورة

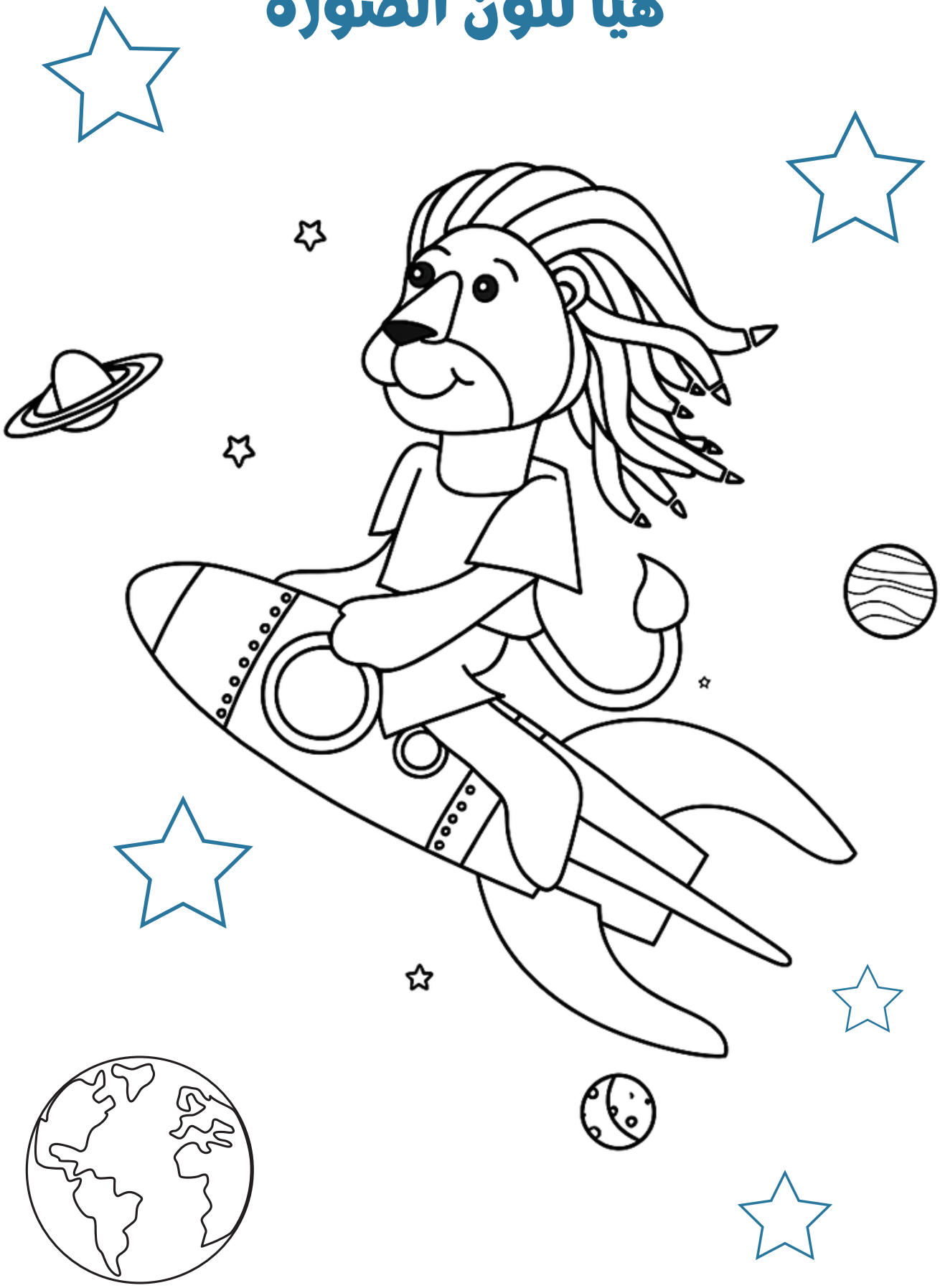

نتمنى لكم عطلة صيفية ممتعة

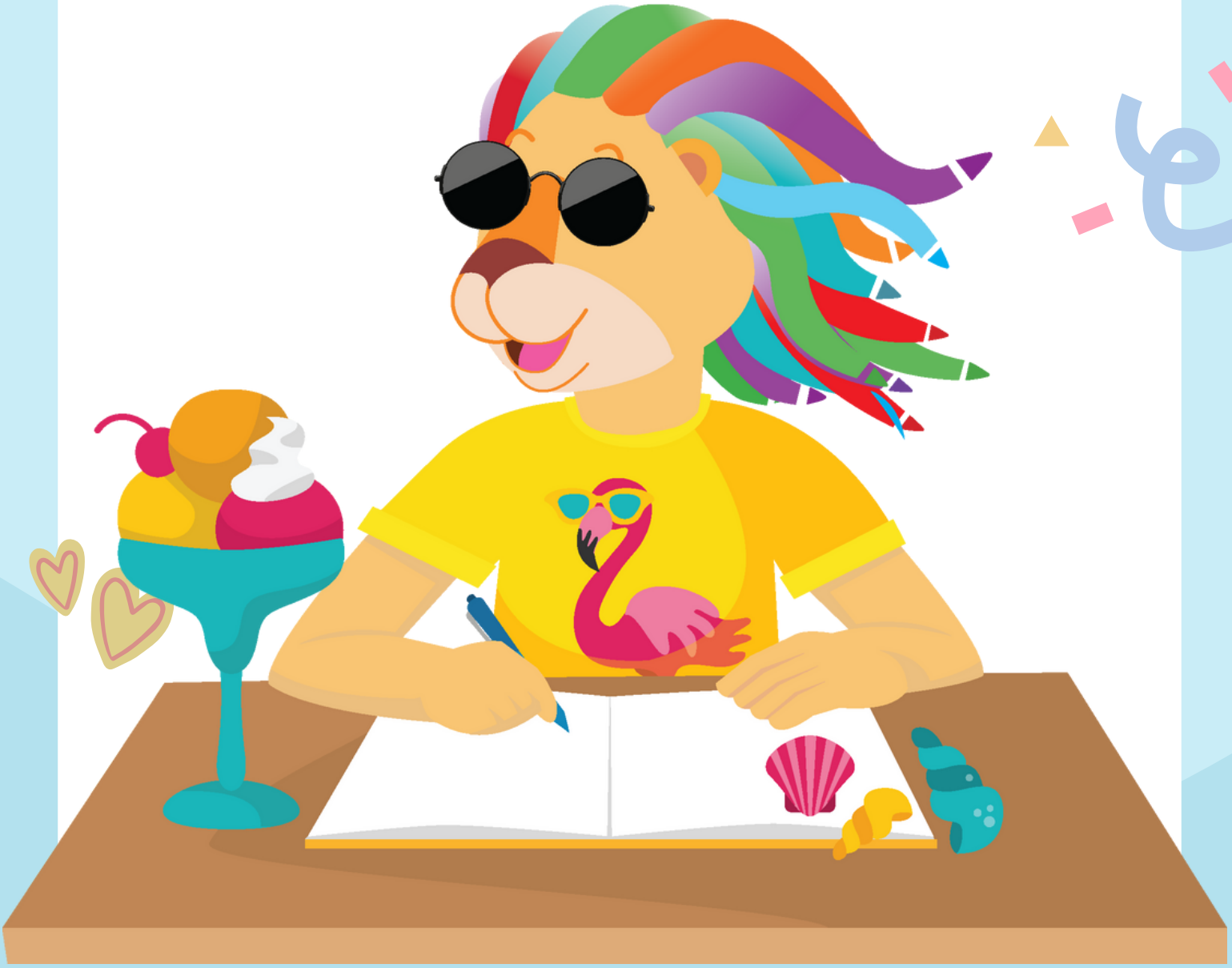